MATEMATICKÉ PŘEDSTAVY

ZŠ A MŠ LETNÍ POLE

MÁTE DOMA PŘEDŠKOLÁKA?

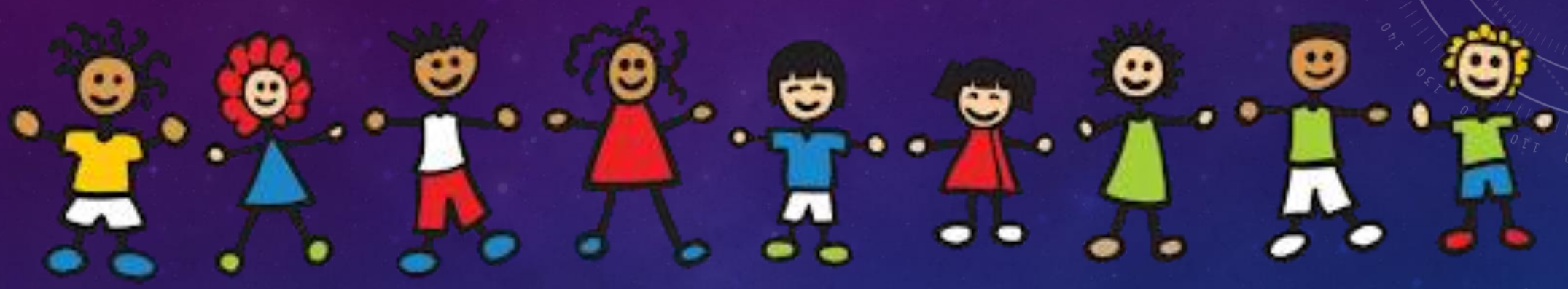

Baví ho počítat?
Pojď si to s námi vyzkoušet……

1.

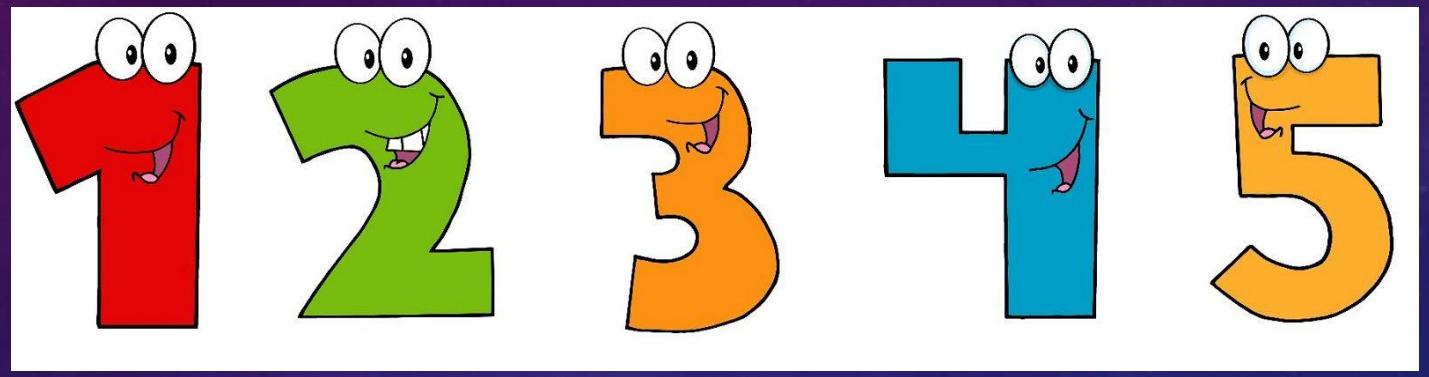

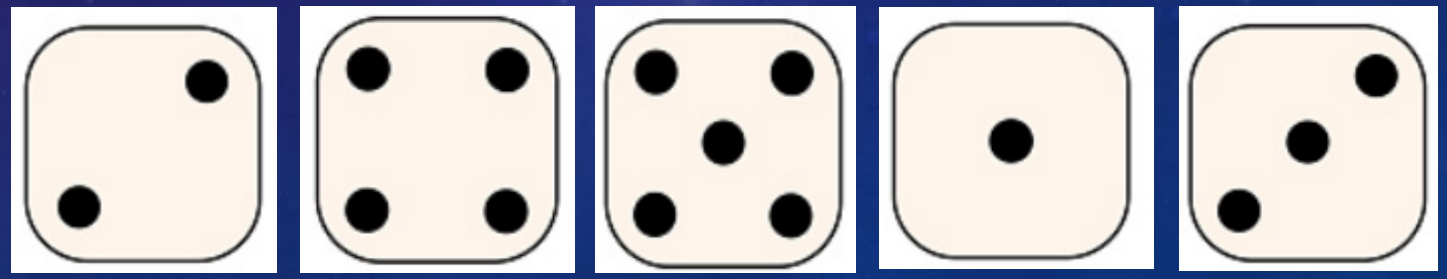

PŘIŘAĎ K ČÍSLU SPRÁVNÝ POČET TEČEK NA HRACÍ KOSTCE

ŘEŠENÍ:

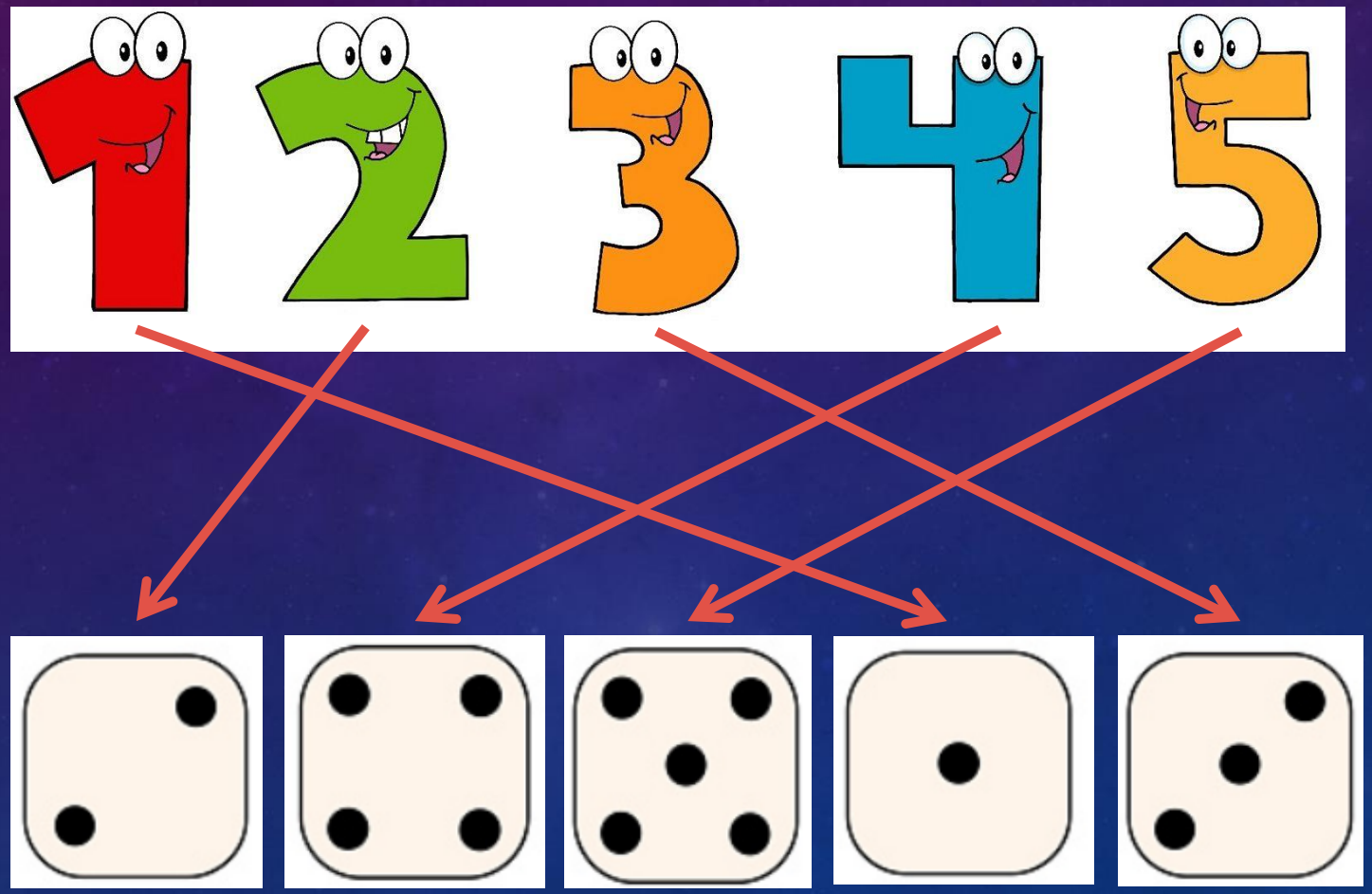

2.

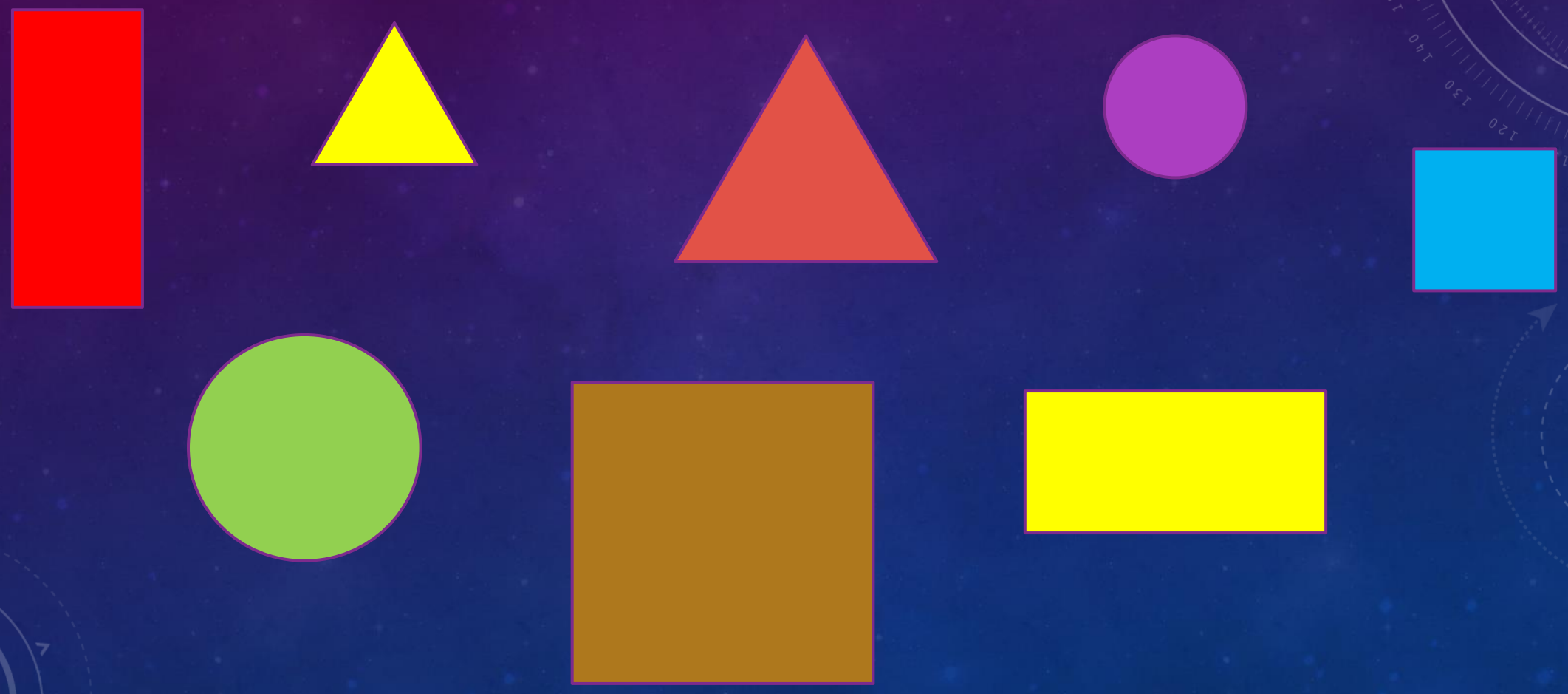

NAJDI MEZI GEOMETRICKÝMI TVARY ŽLUTÝ OBDÉLNÍK

ŘEŠENÍ:

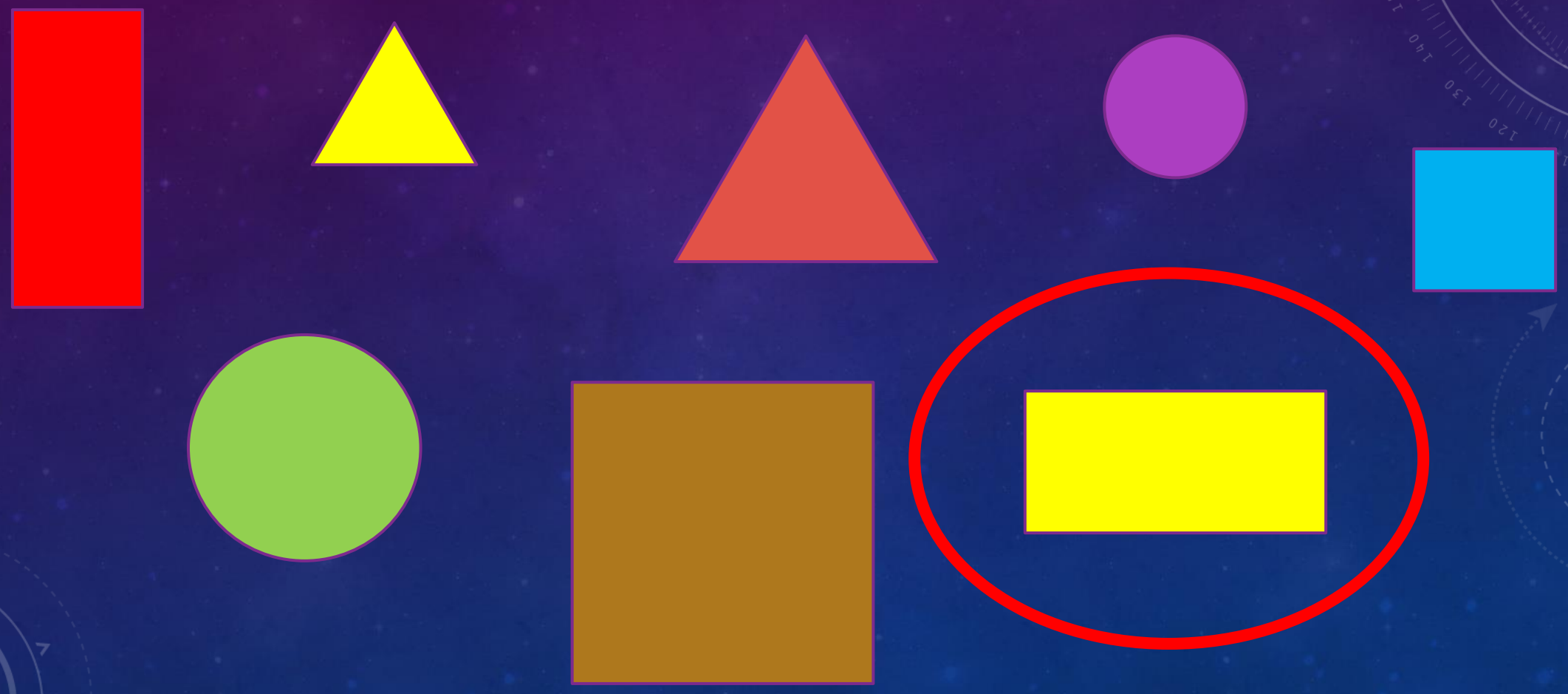

3.

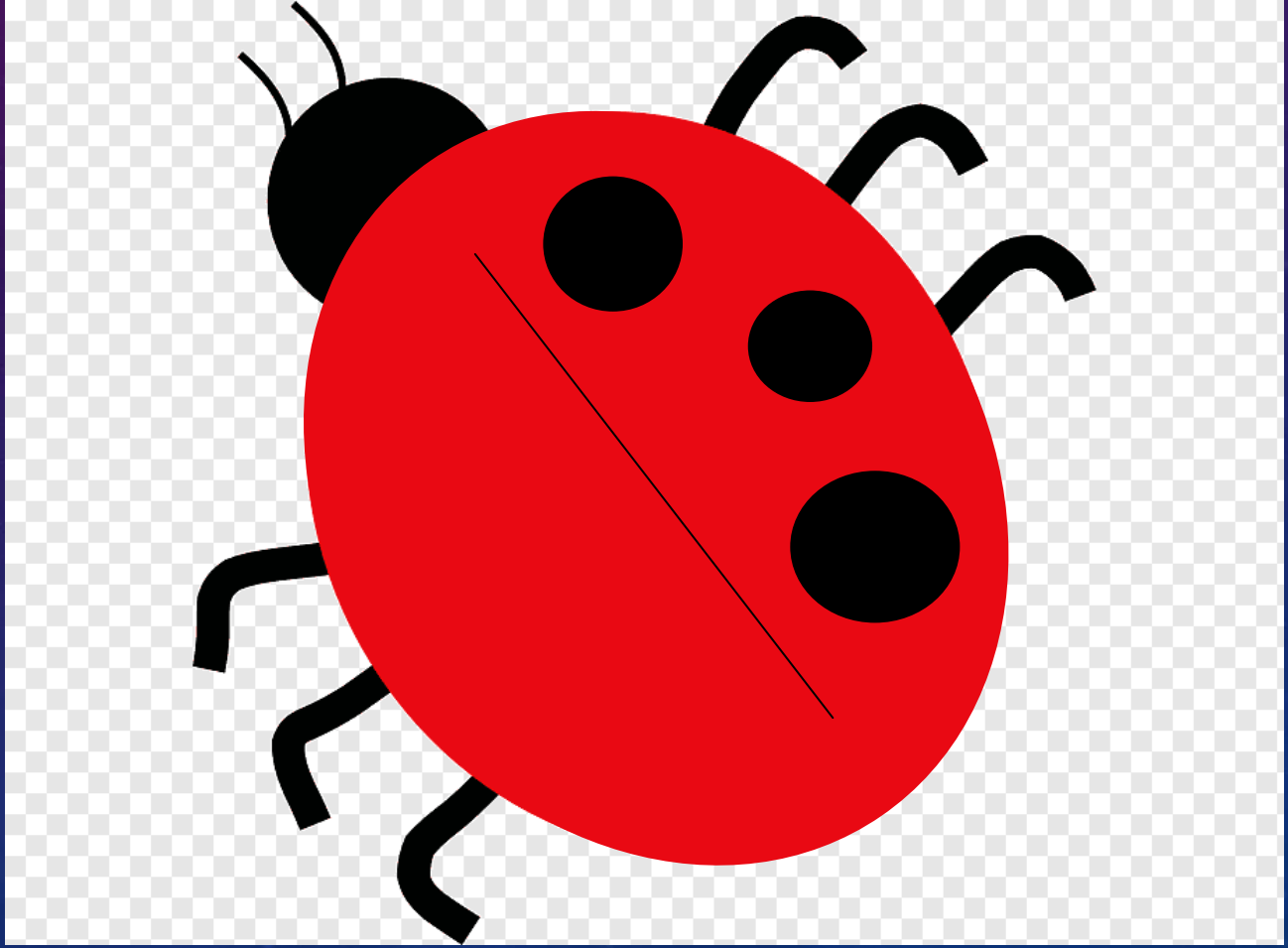

KOLIK TEČEK DOPLNÍŠ BERUŠCE, ABY JICH MĚLA CELKEM 5 ?

ŘEŠENÍ:

2

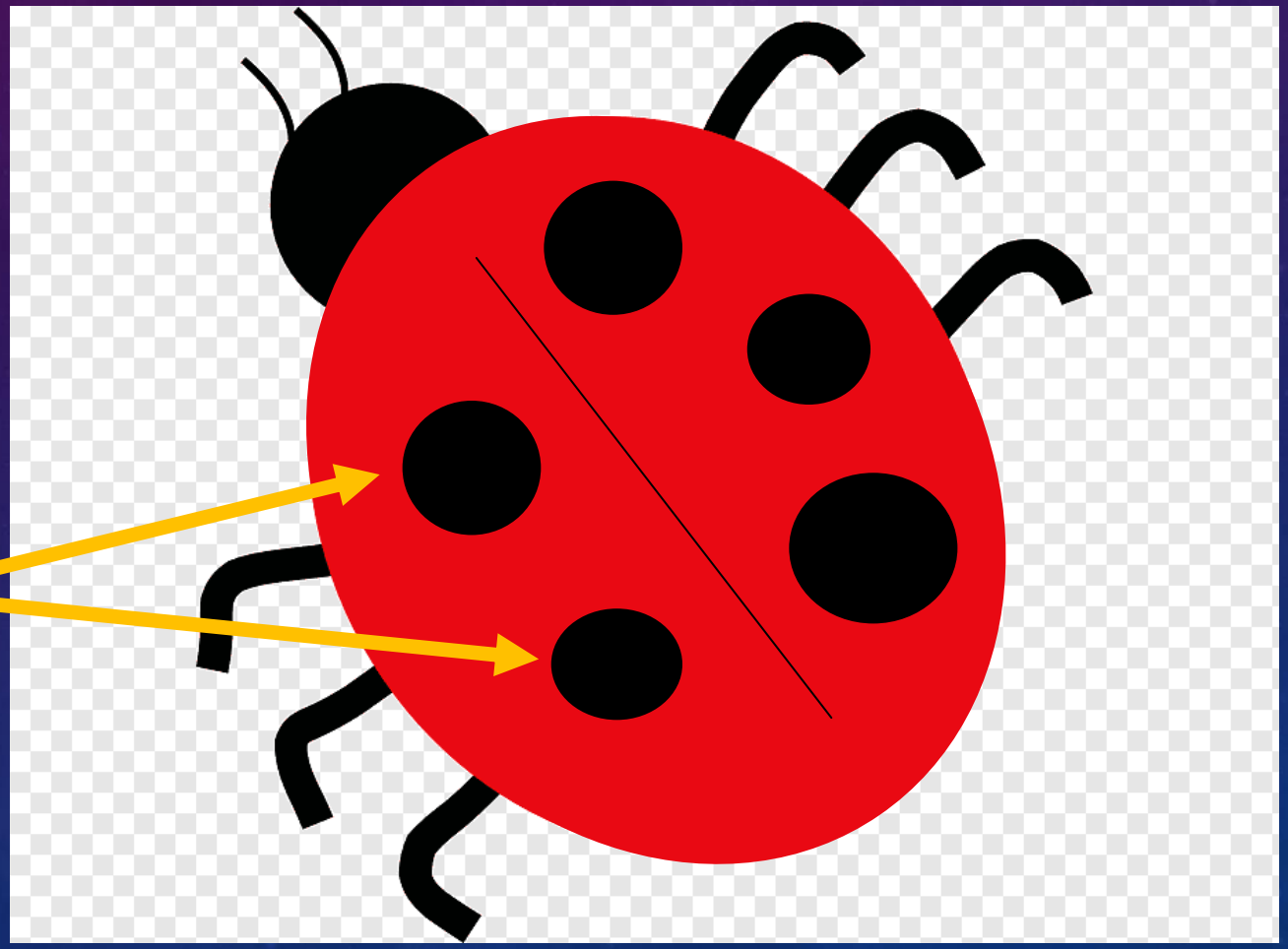

VĚŘÍME, ŽE JSI VŠECHNY ÚKOLY SPLNIL(A) NA JEDNIČKU A TĚŠÍME SE NA TEBE V PRVNÍ TŘÍDĚ.

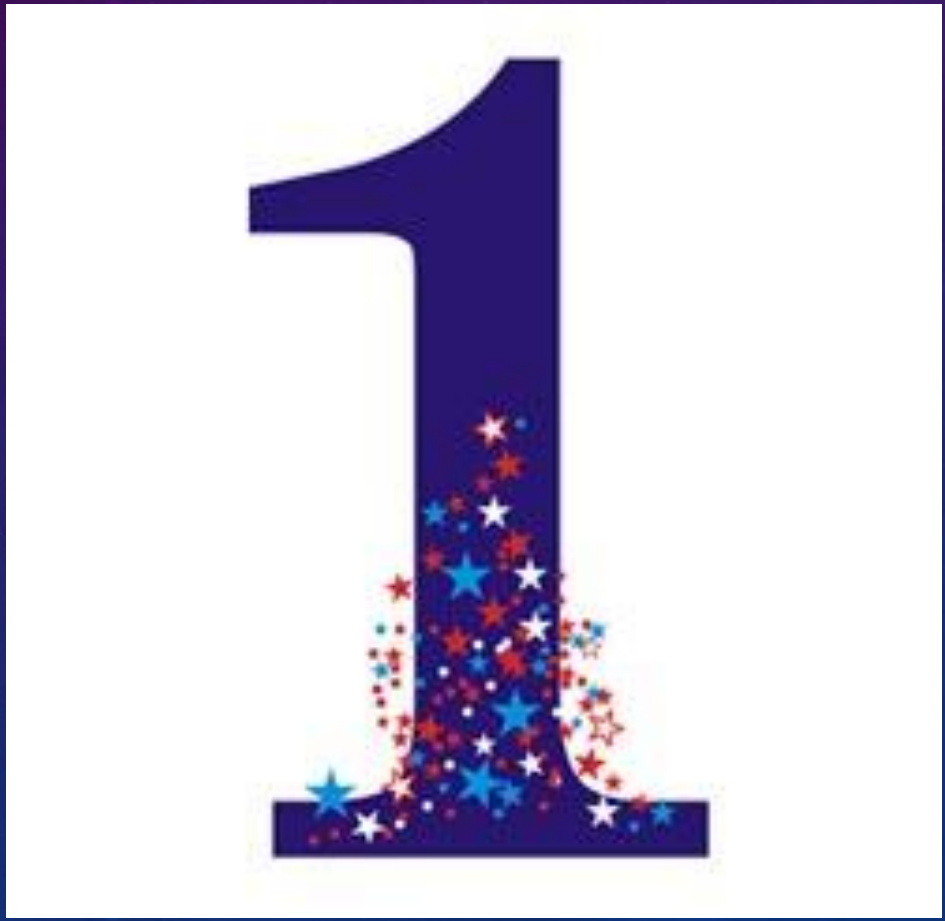